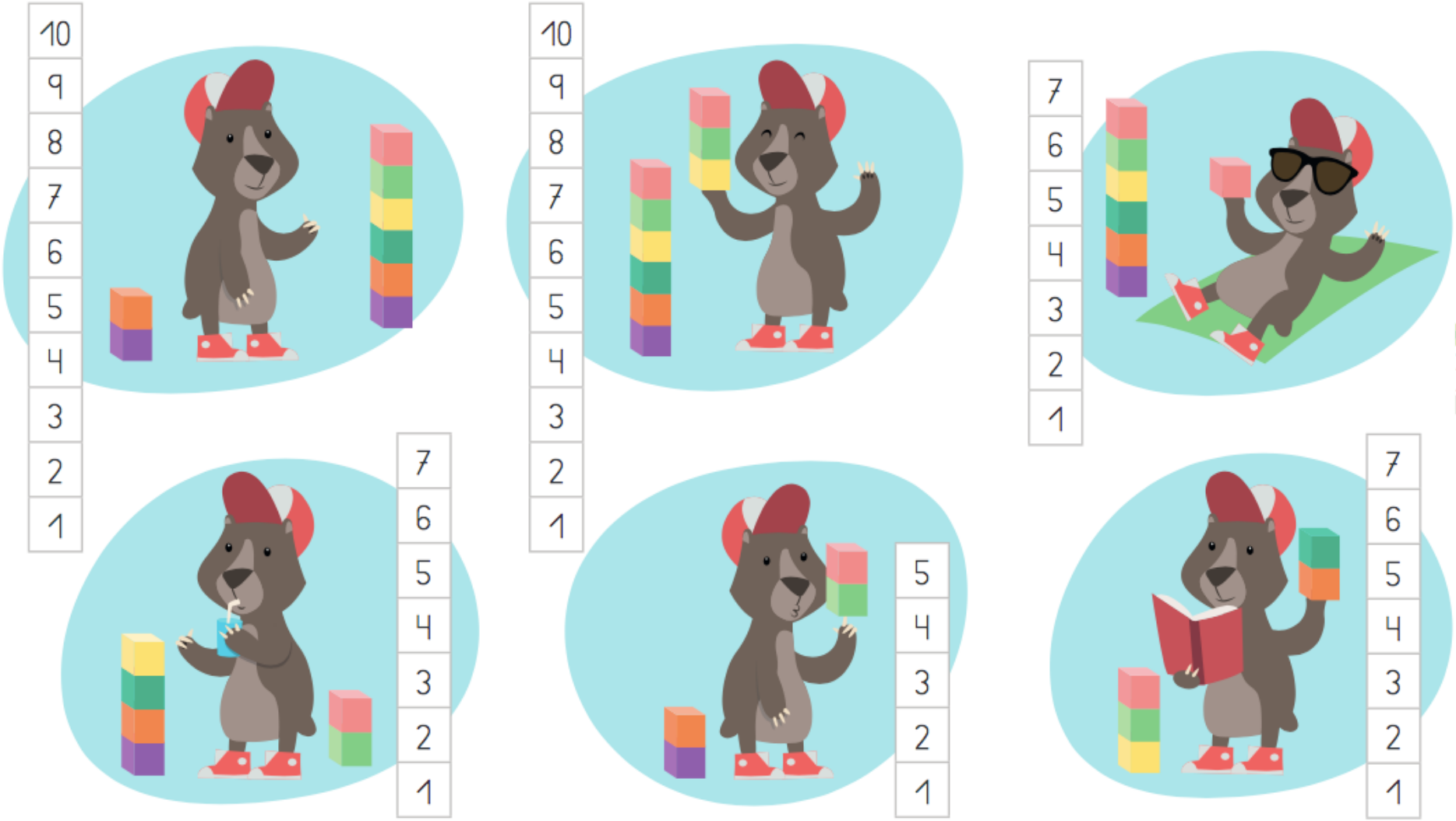

Numeración • Determina cuántos bloques de altura tendrá cada montoncito después de que el oso haya añadido los bloques y rodea el número.

Nombre: ..... **Fecha:** .....

Numeración • Calcula las siguientes operaciones y escribe los resultados en los círculos (anexo adhesivos).

10 – 2

5 – 2

10 – 3

2 + 2

5 + 2

2 – 2

Nombre: .....

Fecha: .....