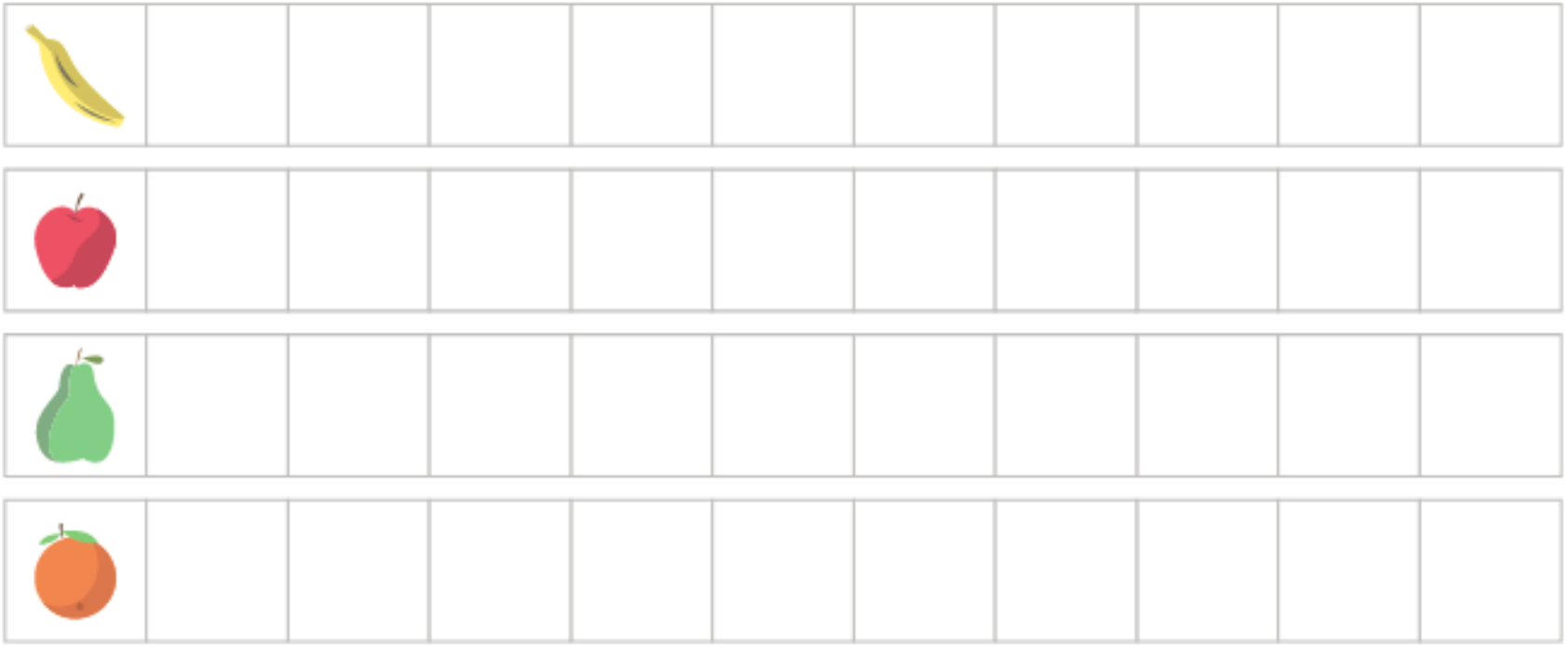

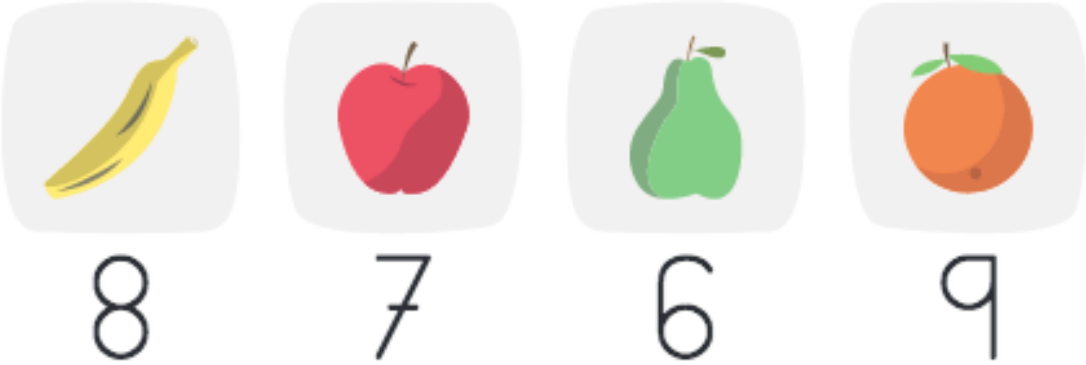

Razonamiento lógico • Colorea los cuadraditos teniendo en cuenta los números y decide qué fruta gusta más.

Nombre: ..... **Fecha:** .....

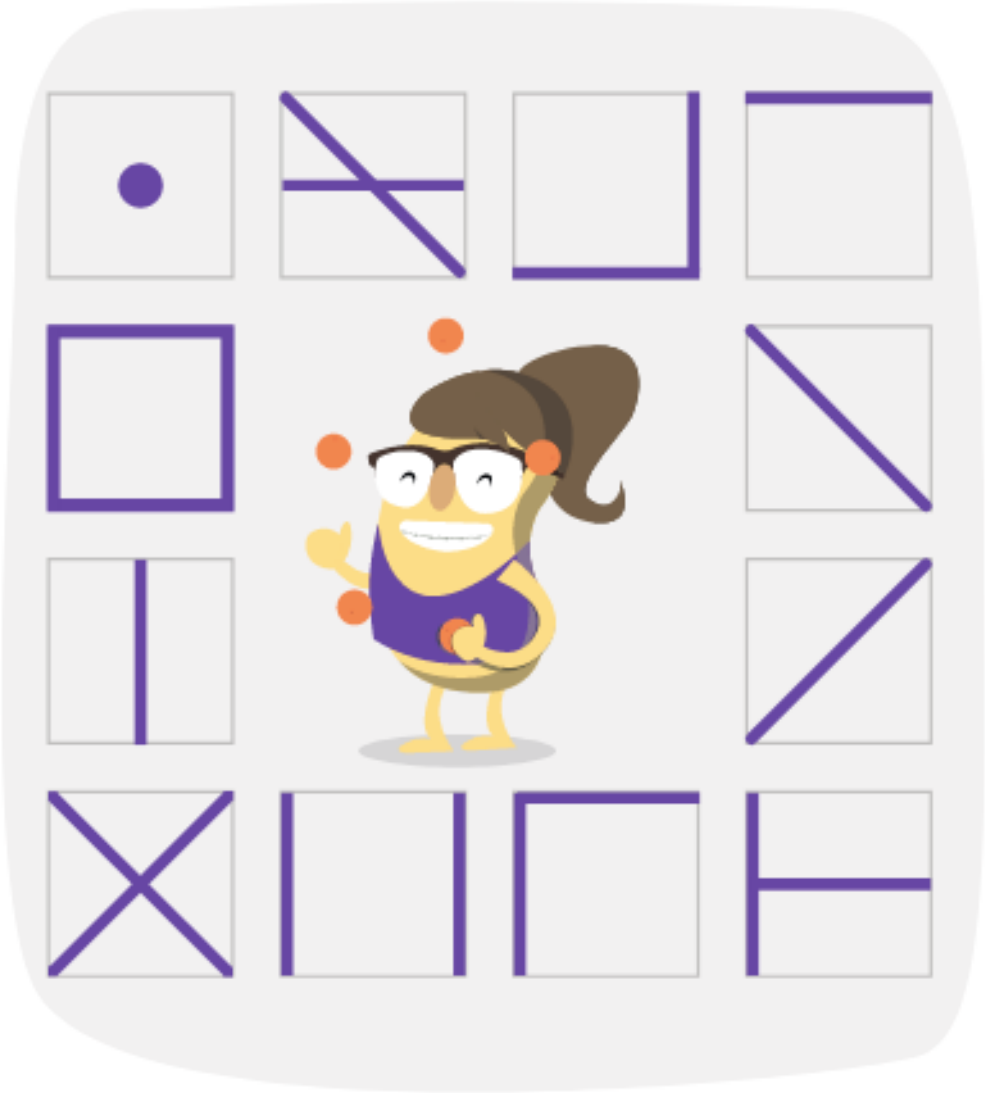

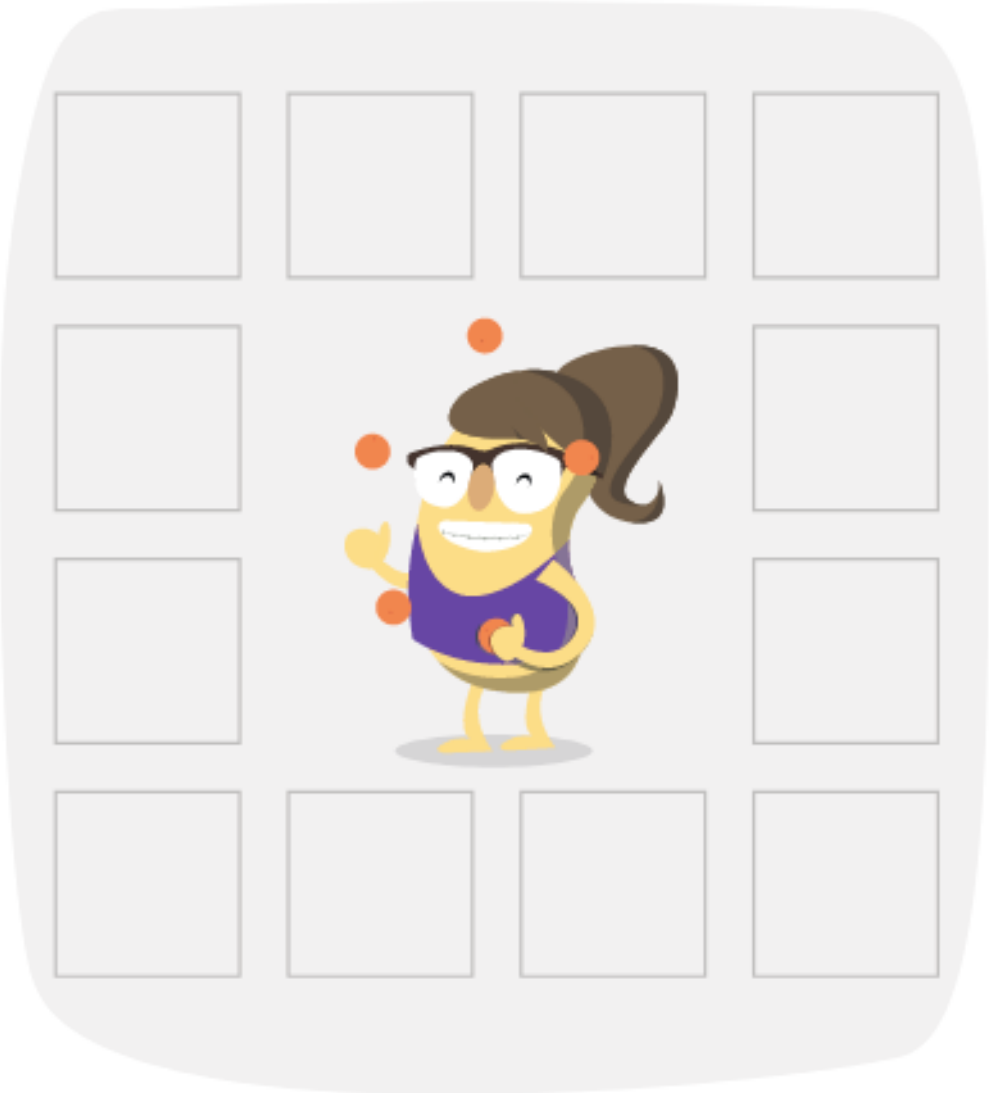

Orientación espacial • Completa los cuadrados de la derecha fijándote en los de la izquierda.

Nombre: .....

Fecha: .....